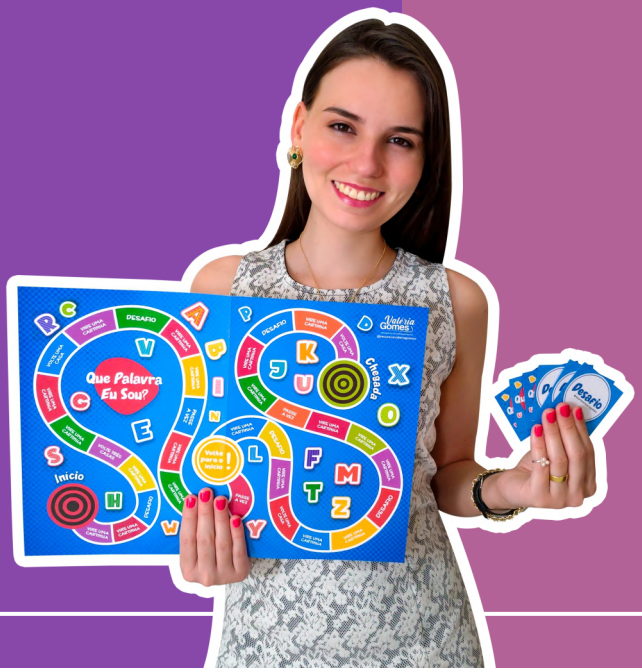


# VALÉRIA GOMES

## Recursos Psicopedagógicos

www.**recursosvaleriagomes**.com.br

Oie... Valéria Gomes aqui!

Gostaria de dizer que fico muito feliz por você ter se interessado por este material.

Fiz ele com muito amor e carinho, e não somente pensando em te ajudar de alguma maneira, mas também nos **benefícios que as crianças poderiam ter** com sua utilização.

Se unirmos seu conhecimento com este material, tenho certeza de que **conseguiremos transformar a vida de muitas crianças e famílias.** \o/


## DIREITOS AUTORAIS

Este é um material gratuito, porém protegido pela **Lei de Direitos Autorais** (Lei nº9.610/98), sendo proibida sua revenda, cópia, divulgação ou compartilhamento para fins comerciais.


Ao colocar em prática e/ou mostrar a utilização deste recurso, mencione **@recursosvaleriagomes**

/recursosvaleriagomes

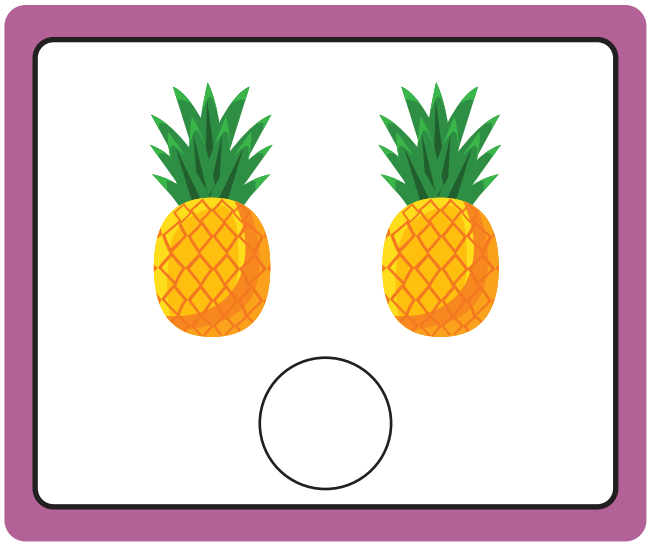

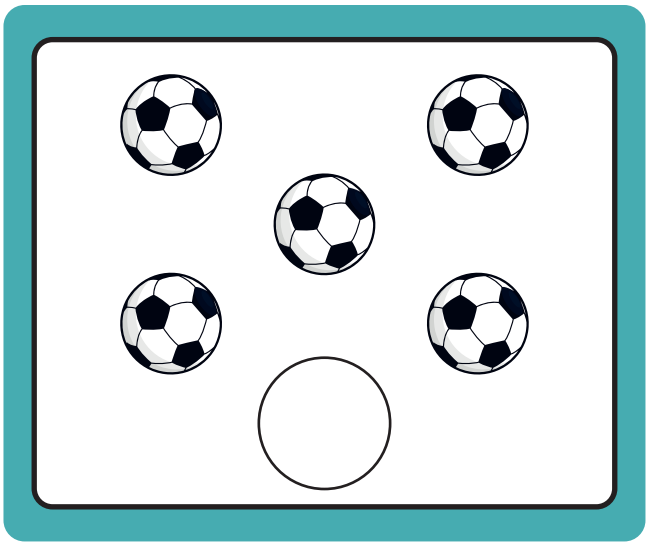

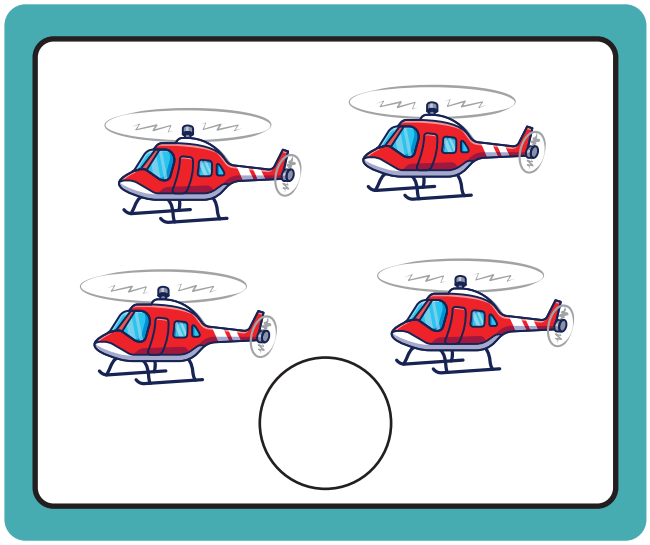

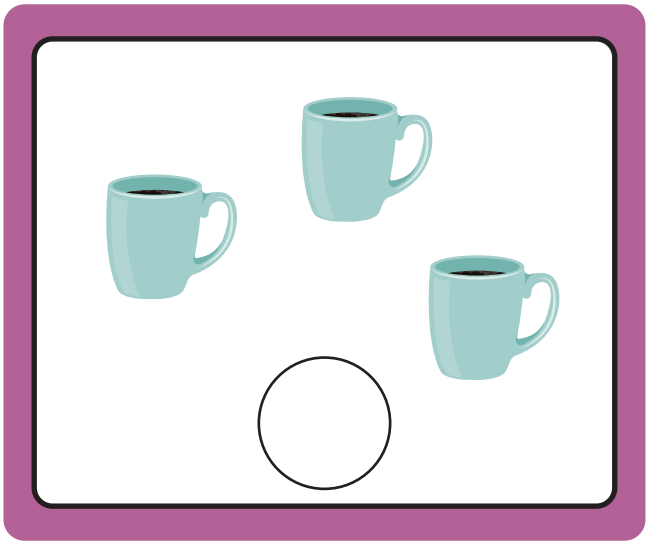

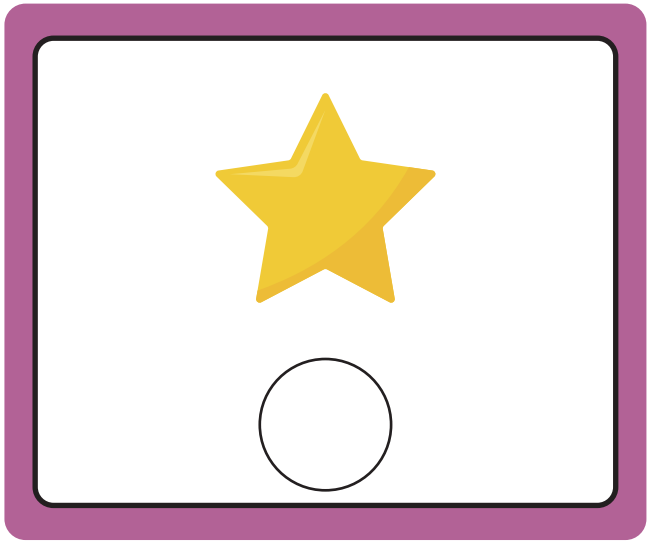

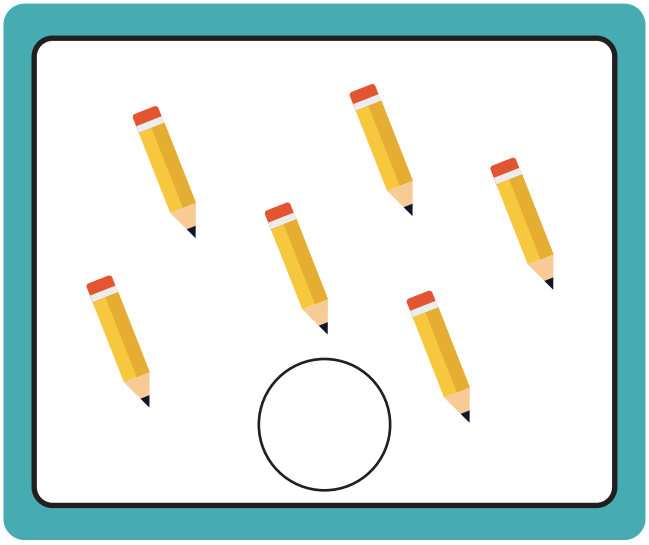

**CONTE OS ELEMENTOS** DE CADA CONJUNTO
E DEPOIS ESCREVA O RESULTADO NOS CÍRCULOS.

# **LIGUE OS CONJUNTOS** QUE POSSUEM A MESMA QUANTIDADE DE ELEMENTOS.

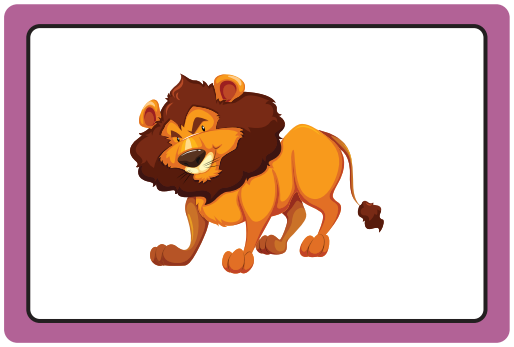

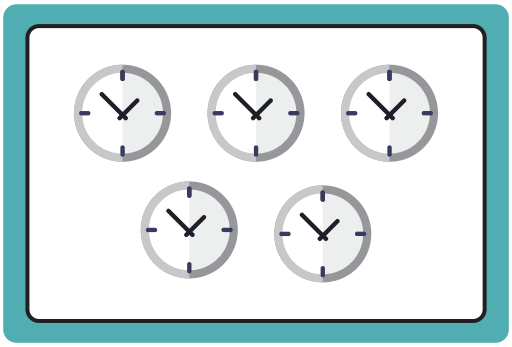

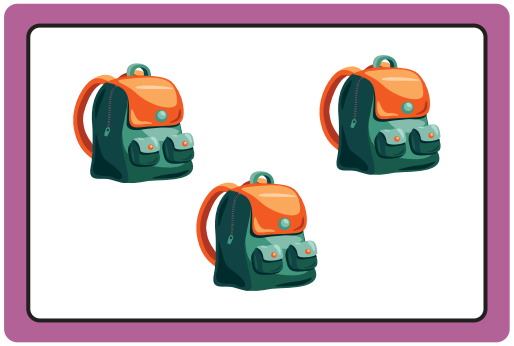

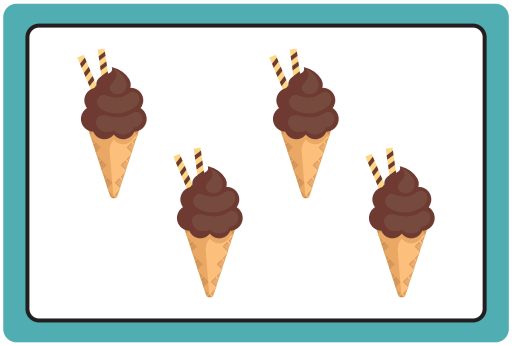

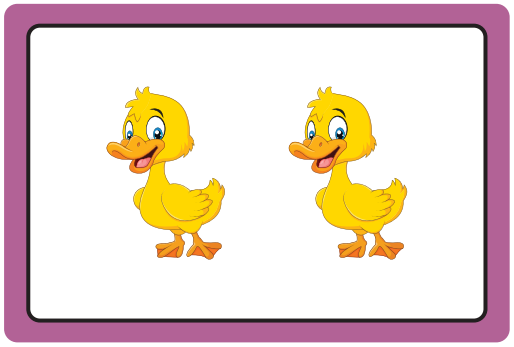

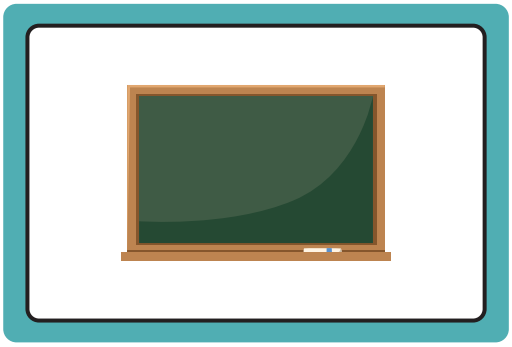

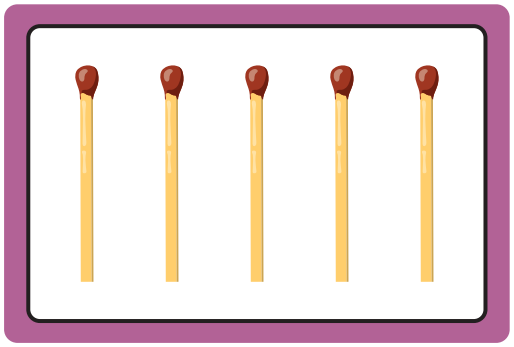

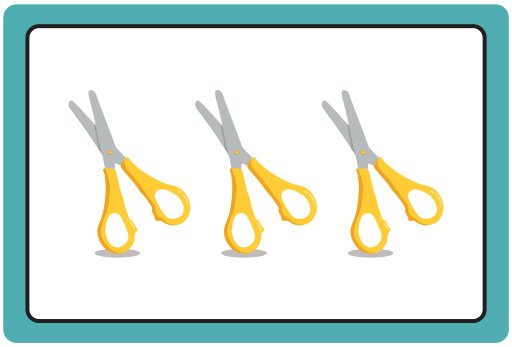

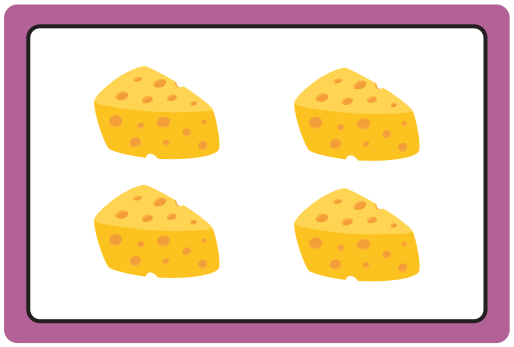

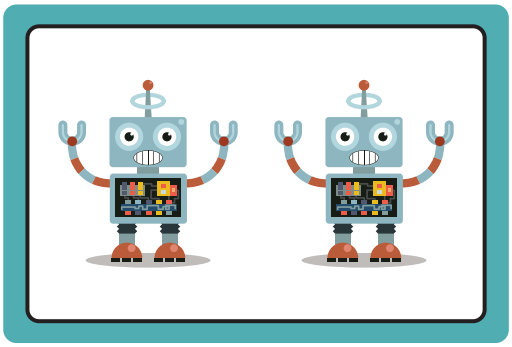

**CONTE** A QUANTIDADE DE FRUTAS DO QUADRO E DEPOIS **REGISTRE** ABAIXO.

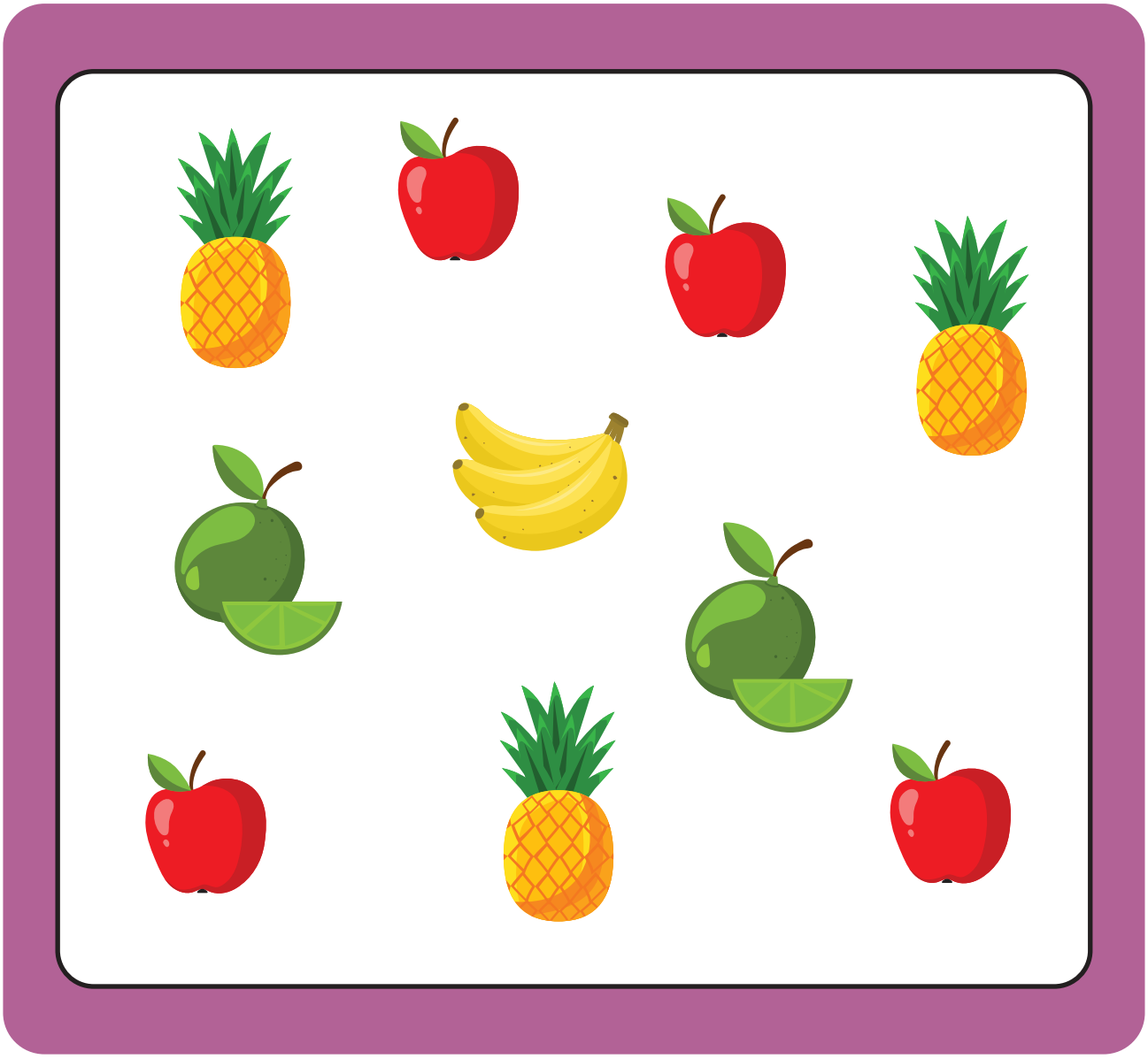

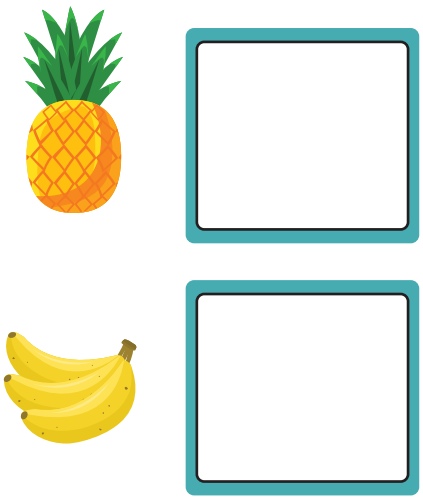

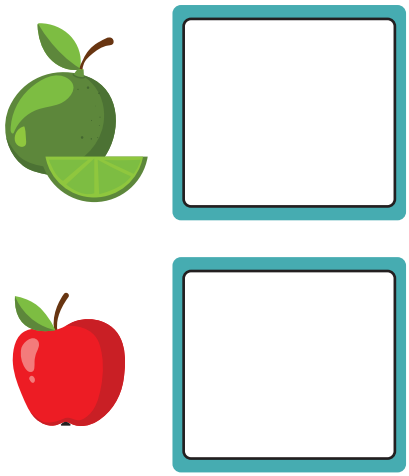

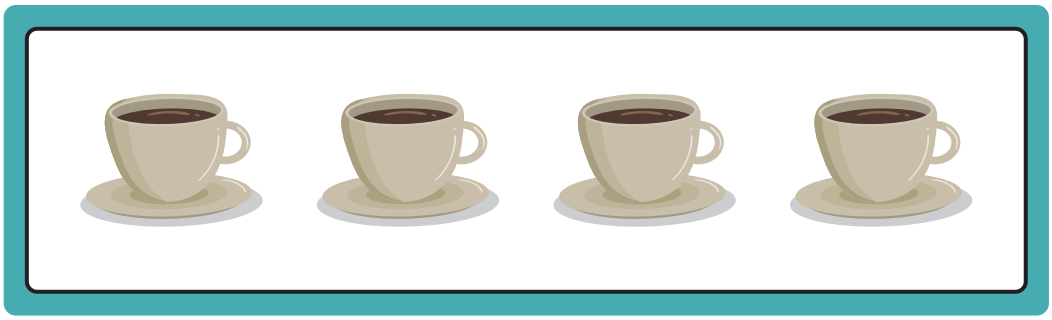

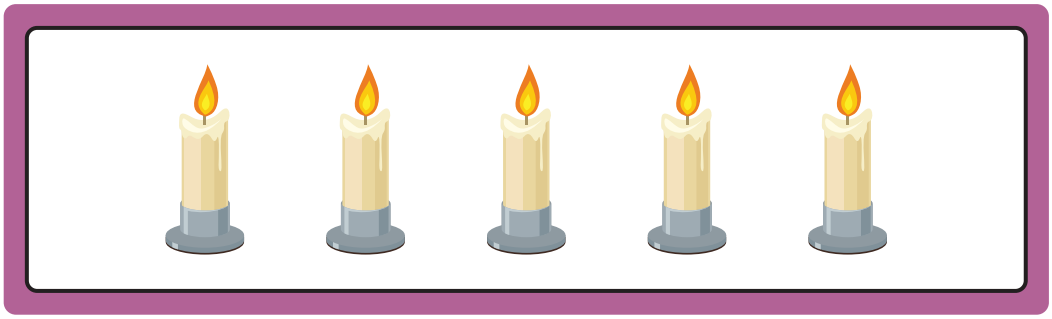

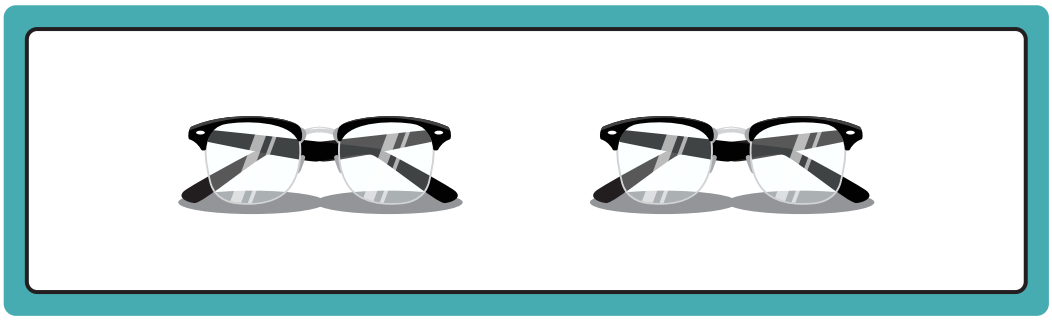

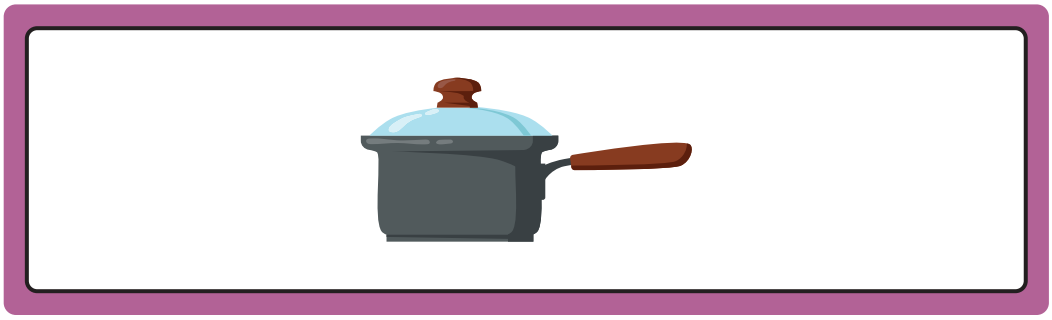

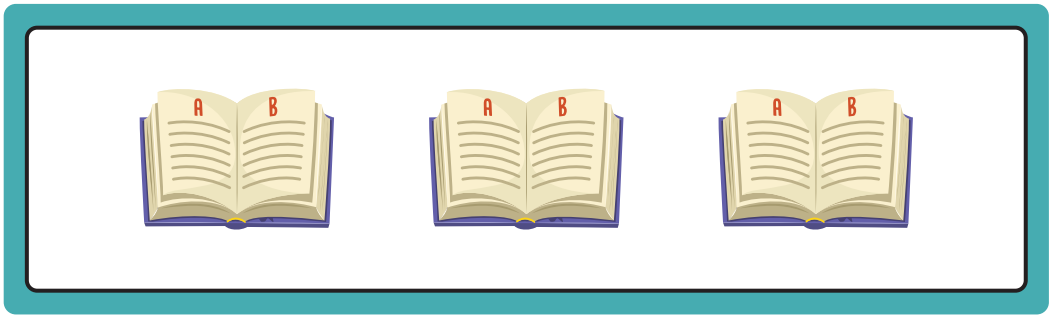

DESCUBRA O **CONJUNTO** QUE POSSUI **MAIS OBJETOS**.
PARA ISSO, **CONTE** A QUANTIDADE DE CADA UM,
**ESCREVA** O RESULTADO NOS CÍRCULOS E, POR ÚLTIMO,
**PINTE** O CÍRCULO QUE CORRESPONDA AO MAIOR CONJUNTO.